Escribe la representación simbólica de cada una de las fracciones.

	Representación pictórica	Representación simbólica
a)	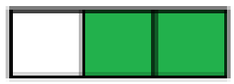	$\frac{2}{3}$
b)	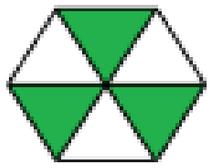	
c)	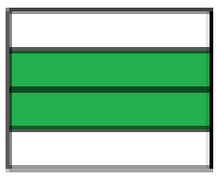	
d)	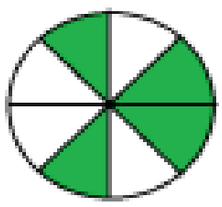	
e)	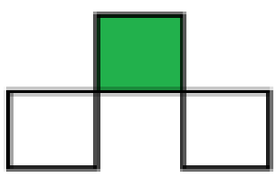	
f)	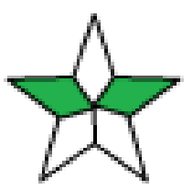	
g)	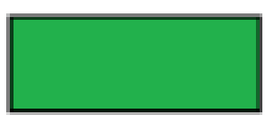	
h)	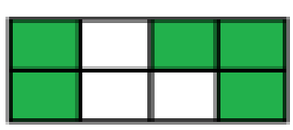	
i)	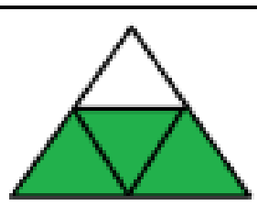	